LABORATORIO DI MATEMATICA

LA CIRCONFERENZA, I POLIGONI INSCRITTI E CIRCOSCRITTI

La circonferenza con Cabri

Con Cabri possiamo utilizzare costruzioni fatte in precedenza, memorizzandole in un file, al quale assegniamo un nome e l'estensione .MAC. Quando apriamo il file, ritroviamo la costruzione pronta ed evitiamo operazioni ripetitive. Le costruzioni di questo tipo si chiamano **macrocostruzioni** o, più semplicemente, **macro**.

ESERCITAZIONE GUIDATA

Creiamo una macro, che, dati una circonferenza e un punto esterno a essa, permetta di ottenere le tangenti condotte dal punto alla circonferenza.

Eseguiamo la costruzione

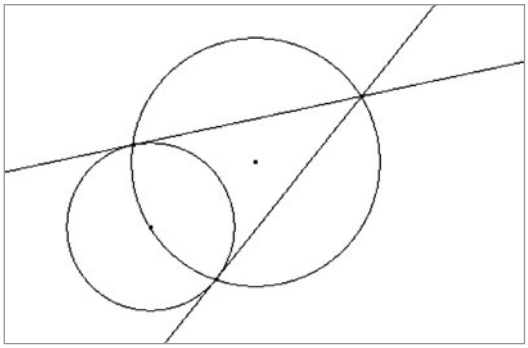

- Disegniamo una circonferenza con *Curve_Circonferenza* e con *Punti_Punto* un punto fuori di essa.
- Con *Costruzioni_Punto Medio* troviamo il punto medio fra il centro della circonferenza e il punto esterno.
- Con *Curve_Circonferenze* tracciamo la circonferenza con centro il punto medio e raggio la semidistanza del punto dal centro.
- Con *Punti_Intersezione fra due oggetti* evidenziamo i punti d'intersezione fra le due circonferenze, che sono i punti di tangenza cercati.
- Con *Oggetti rettilinei_Retta*, applicato due volte, tracciamo le tangenti passanti per il punto dato e i punti di tangenza (figura 1).

▲ Figura 1

▼ Figura 2

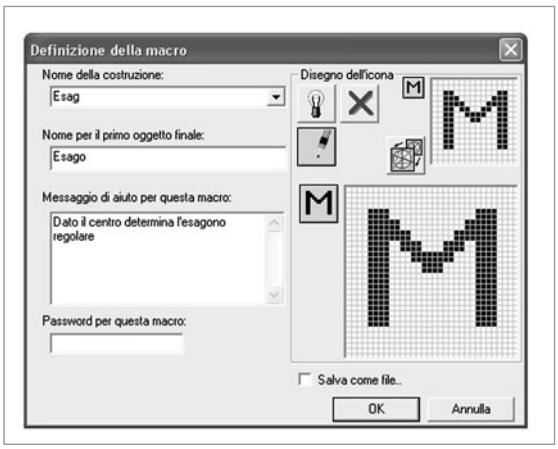

Creiamo la macro

- Con *Attributi_Mostra/Nascondi* nascondiamo gli oggetti serviti per la costruzione: il punto medio e la seconda circonferenza.
- Attiviamo *Macro_Oggetti iniziali* e facciamo clic sul punto e sulla circonferenza.
- Attiviamo *Macro_Oggetti finali* e facciamo clic sui punti di tangenza e sulle due tangenti.
- Attiviamo lo strumento *Macro_Definizione di una macro* e nella finestra di dialogo (figura 2) digitiamo nel campo *Nome della costruzione* Tangenti, nel campo *Nome per il primo oggetto finale* Tangente, nel campo *Messaggio di aiuto per questa macro* Traccia le tangenti da un punto esterno a una circonferenza.
- Usciamo con un clic su *OK*. Cabri memorizza la macro e scrive il suo nome nella casella degli strumenti *Macro*.

Copyright © 2012 Zanichelli editore S.p.A., Bologna
Questo file è una estensione online dei corsi di matematica di Massimo Bergamini, Anna Trifone e Graziella Barozzi

Usiamo la macro

• Per usare la macro, supposto che nella zona del disegno si trovino una circonferenza e un punto fuori di essa, facciamo clic su *Macro* e nella tendina che scende selezioniamo *Tangenti* (il nome che abbiamo scelto per la macro). Portiamo il puntatore nella zona del disegno, facciamo clic sulla circonferenza e sul punto, e Cabri, eseguendo la macro, traccia le due tangenti ed evidenzia i due punti di tangenza.

Salviamo la macro

• Se desideriamo conservare una macro, dobbiamo salvarla con il file (con l'estensione .FIG) all'interno del quale l'abbiamo costruita. Quando apriamo il file la troviamo nella casella degli strumenti *Macro*. Possiamo anche memorizzare la macro in un file a lei riservato con estensione .MAC all'interno di una cartella nota e richiamarla quando vogliamo usarla. Cabri mette a disposizione degli utenti, in una cartella chiamata *Macro*, un insieme di macrocostruzioni già definite.

PER	DOBBIAMO
creare una macro	effettuare la costruzione completa (quella che la macro eseguirà).
definire gli oggetti iniziali	attivare *Macro_Oggetti iniziali* e fare clic sugli oggetti iniziali della costruzione effettuata.
definire gli oggetti finali	attivare *Macro_Oggetti finali* e fare clic sugli oggetti finali della costruzione effettuata.
dare un nome a una macro	attivare *Macro_Definizione di una macro* e, nel campo *Nome della costruzione* della finestra di dialogo, assegnare il nome alla macro.
memorizzare una macro	fare clic sul campo *Salva come file* della finestra di dialogo della definizione della macro. Cabri mostra un'altra finestra di dialogo, nella quale digitiamo il nome del file, che deve contenere la macro, e indichiamo la cartella dove archiviarlo.
scrivere l'aiuto per una macro	scrivere nel campo *Messaggio di aiuto per questa macro* della finestra di dialogo della definizione della macro il messaggio di aiuto.
usare una macro nel file dove è stata creata	fare clic su *Macro_Nome macro1* e poi sugli oggetti che desideriamo siano gli oggetti iniziali della macrocostruzione. Cabri fa operare la macrocostruzione e realizza gli oggetti finali.
richiamare una macro	attivare il comando *File_Apri* e aprire il file che la contiene. Cabri la inserisce nella casella degli strumenti *Macro*, da dove possiamo attivarla.

ESERCITAZIONE GUIDATA

Verifichiamo un teorema. Dati una circonferenza, un punto *P* esterno a essa e le due tangenti condotte dal punto alla circonferenza, i segmenti che hanno per estremi *P* e i punti di tangenza sono congruenti.

Disegniamo il punto e la circonferenza

• Nella zona del disegno con *Curve_Circonferenza* tracciamo una circonferenza di centro *O* e raggio a piacere.
• Con *Punti_Punto* poniamo il punto *P* all'esterno di essa (figura 3).

Disegniamo le tangenti con la macro

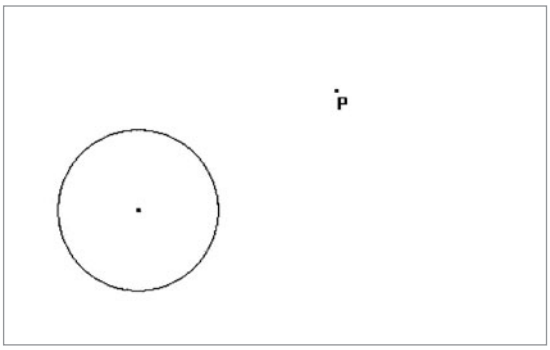

• Diamo il comando *Macro_Tangenti*, facciamo clic sul punto e sulla circonferenza. Vediamo apparire le due tangenti e i due punti di tangenza che con *Testo e simboli_Nomi* chiamiamo *U* e *V*.

▲ Figura 3

Copyright © 2012 Zanichelli editore S.p.A., Bologna
Questo file è una estensione online dei corsi di matematica di Massimo Bergamini, Anna Trifone e Graziella Barozzi

Verifichiamo la tesi del teorema

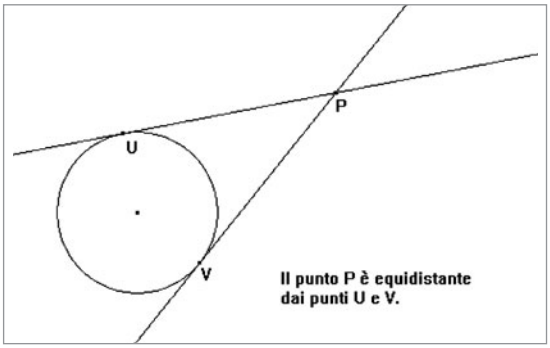

- Applichiamo lo strumento *Proprietà_Equidistante?* ai punti *P*, *U* e *V* per verificare la tesi del teorema. Cabri manda il messaggio:
`Gli oggetti sono equidistanti.`
- Per personalizzare il messaggio, facciamo clic su di esso e, mediante la tastiera, digitiamo:
`Il punto P è equidistante dai punti U e V.` Afferriamo e trasciniamo *P*. Notiamo che il messaggio non cambia (figura 4).

► Figura 4

Esercitazioni con Cabri o con GeoGebra

Svolgi le seguenti costruzioni.

1 Date una retta *r* e una circonferenza *c*, costruisci le rette parallele a *r* e tangenti a *c*.

2 Dati una retta *r*, un segmento *AB* e una circonferenza *c*, costruisci le circonferenze con centro su *r*, tangenti a *c* e di raggio *AB*.

3 Dati due circonferenze, c_1 e c_2, e un segmento *AB*, costruisci la circonferenza di raggio *AB* e tangente a c_1 e a c_2.

4 Dati un angolo $a\hat{V}b$ e un segmento *AB*, costruisci la circonferenza tangente ai lati dell'angolo e con il raggio lungo come *AB*.

5 Dati tre punti *A*, *B* e *C*, costruisci la circonferenza passante per essi.

6 Dati due punti *A* e *B*, costruisci la circonferenza di diametro *AB*.

7 Dati due punti *A* e *B*, e la retta *t* passante per *A*, costruisci la circonferenza passante per *A* e per *B* e tangente a *t*.

8 Dati due punti *M* e *N*, e il segmento *AB*, costruisci le circonferenze passanti per *M* e per *N* e di raggio *AB*.

9 Dati un punto *A* e una retta *t*, costruisci la circonferenza di diametro *AB* tangente a *t*.

Verifica i seguenti teoremi, relativi a una circonferenza.

10 Se un diametro passa per il punto medio di una corda, è perpendicolare a essa.

11 Due corde equidistanti dal centro sono congruenti.

12 Un angolo alla circonferenza è metà del corrispondente angolo al centro.

13 Dagli estremi di un diametro traccia le tangenti. Verifica che sono parallele.

14 Disegna una circonferenza e due archi congruenti *AB* e *BC*. Traccia la retta tangente alla circonferenza in *B* e disegna la corda *AC*. Verifica che *AC* è parallela alla tangente.

15 Disegna una circonferenza $\mathscr{C}$ di centro *O* e diametro *CD*, e fissa un punto *Q* su di essa. Conduci le tangenti alla circonferenza nei punti *C*, *D* e *Q*, le quali si incontrano nei punti *A* e *B*. Congiungi *A* e *B* con il centro *O*. Verifica che l'angolo $A\hat{O}B$ è retto.

16 Disegna una circonferenza $\mathscr{C}$ e due rette *a* e *b* a essa tangenti, che si incontrano nel punto *A*. Traccia una terza tangente *e*, che interseca la retta *b* in *B*, e poi una quarta tangente *d* che interseca *e* in *C* e la retta *a* in *D*. Verifica che nel quadrilatero *ABCD* vale la relazione: $\overline{AB} + \overline{AD} = \overline{BC} + \overline{CD}$.

Copyright © 2012 Zanichelli editore S.p.A., Bologna
Questo file è una estensione online dei corsi di matematica di Massimo Bergamini, Anna Trifone e Graziella Barozzi

17 Disegna un triangolo rettangolo circoscritto a una circonferenza. Verifica che il diametro della circonferenza è uguale alla differenza fra la somma dei cateti e dell'ipotenusa.

18 Disegna una circonferenza di centro O e un angolo $a\hat{V}b$ che ha i lati tangenti a essa. Congiungi V con O. Verifica che VO è la bisettrice dell'angolo $a\hat{V}b$. Detto E il punto di intersezione della circonferenza con il segmento VO, traccia per E la retta perpendicolare a che interseca i lati dell'angolo nei punti A e B. Traccia la circonferenza di centro A e raggio AV, che interseca VB in N. Verifica che il triangolo AVN è isoscele.

I luoghi geometrici

Svolgi le seguenti costruzioni

19 Realizza il luogo dei punti tali che la differenza delle loro distanze, da due punti fissi F_1 e F_2, è congruente a un segmento MN.

20 Realizza il luogo delle circonferenze che sono tangenti a un arco di circonferenza.

I poligoni

Svolgi le seguenti esercitazioni con Cabri o con GeoGebra.

21 Costruisci l'ottagono regolare e misura l'ampiezza di un suo angolo.

22 Costruisci il decagono regolare e traccia la circonferenza inscritta.

Nei seguenti esercizi costruisci i poligoni indicati supponendo assegnati alcuni elementi e discuti la loro esistenza.

23 Il rettangolo $ABCD$, date la base AB e la diagonale AC.

24 Il trapezio isoscele $ABCD$, date la base AB, l'altezza BH e la diagonale AC.

25 Il trapezio rettangolo $ABCD$, dati la base AB, l'altezza AD e il lato obliquo BC.

26 Il rombo $ABCD$, dati il lato AB e la diagonale AC.

Copyright © 2012 Zanichelli editore S.p.A., Bologna
Questo file è una estensione online dei corsi di matematica di Massimo Bergamini, Anna Trifone e Graziella Barozzi