LABORATORIO DI MATEMATICA
LA SIMILITUDINE

La lunghezza della circonferenza con Cabri

PER VARIARE	FACCIAMO CLIC SULLA CASELLA DISEGNA E POI SU
il colore di una linea	*Colore*; appare una paletta, dove selezioniamo il colore, e sull'oggetto.
lo spessore di una linea	*Spessore*; appare un riquadro, dove selezioniamo lo spessore, e sull'oggetto.
il tratteggio di una linea	*Tratteggio*; appare un riquadro, dove selezioniamo il tratteggio, e sull'oggetto.
l'aspetto di un oggetto	*Aspetto*; appare un riquadro, dove selezioniamo l'aspetto dell'oggetto, e sull'oggetto.

PER VARIARE	FACCIAMO CLIC
un numero posto nella zona del disegno	su di esso, due volte, facendo comparire un riquadro, con a fianco due piccole frecce, e facciamo clic su di esse oppure usiamo la tastiera.

PER OTTENERE	ATTIVIAMO	FACCIAMO CLIC
un segmento di una data lunghezza	*Costruzioni_Trasporto di misura*	su un punto e su un numero. Cabri mostra un segmento tratteggiato, con estremi il punto e l'altro estremo mobile, la cui distanza dal primo punto è data dal numero. Con il mouse muoviamo il secondo estremo e con un clic fissiamo la sua posizione.

ESERCITAZIONE GUIDATA

Risolviamo un problema numerico. Calcoliamo l'area della corona circolare compresa fra le circonferenze inscritta e circoscritta a un quadrato, con il lato prima lungo 4 cm, poi 3 cm.

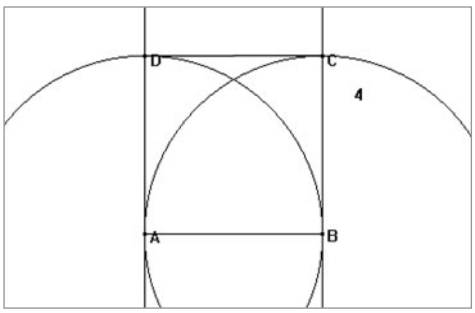

Costruiamo il lato *AB* e il quadrato

- Nella zona del disegno con *Visualizza_Numeri* immettiamo il numero 4.
- Con *Punti_Punto* disegniamo il punto *A*, con *Attributi_Trasporto di misura*, applicato ad *A* e al numero 4, otteniamo il punto *B*.
- Con *Oggetti rettilinei_Segmento* tracciamo il segmento *AB*.
- Costruiamo il quadrato con *Costruzioni_Perpendicolare* e con *Curve_Circonferenza* (figura 1).

▲ Figura 1

Copyright © 2010 Zanichelli editore SpA, Bologna [6821 der]
Questo file è una estensione online dei corsi di matematica di Massimo Bergamini, Anna Trifone e Graziella Barozzi

Disegniamo le circonferenze

- Evidenziamo il quadrato *ABCD*; con *Oggetti rettilinei_Segmento* tracciamo i lati *BC*, *CD* e *DA*.
- Con *Attributi_Mostra/Nascondi* nascondiamo le perpendicolari e le circonferenze.
- Con *Costruzioni_Punto medio*, applicato ad *A* e a *C*, otteniamo *O*. Tracciamo la circonferenza di centro *O* e raggio *OA*.
- Con *Costruzioni_Punto medio* applicato ad *AB* otteniamo il punto medio *M*.
- Con *Curve_Circonferenza* tracciamo la circonferenza, di centro *O* e raggio *OM*, inscritta nel quadrato (figura 2).

Dal disegno ricaviamo i risultati

- Applichiamo *Misura_Area* per determinare l'area del cerchio circoscritto al quadrato e, poi, quella del cerchio inscritto.
- Con *Misura_Calcolatrice* eseguiamo la differenza fra le due aree. Portiamo nella zona del disegno il risultato, a fianco del quale scriviamo La corona circolare:. L'area della corona circolare è 12,57 cm^2 (figura 3).

Cambiamo il dato iniziale

- Per variare il segmento *AB* facciamo clic sul numero 4 e poi sulle piccole frecce che compaiono alla sua destra. Il segmento varia di conseguenza, come le grandezze che dipendono da lui. Se il lato del quadrato è di 3 cm, l'area della corona circolare è 7,07 cm^2.
- Per evidenziare la corona circolare utilizziamo *Attributi_Spessore* (figura 4).

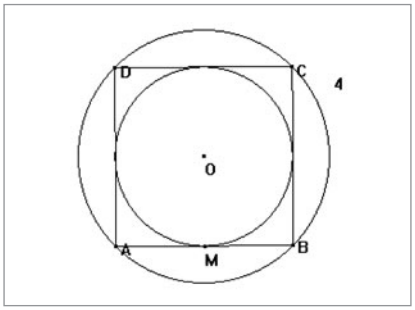

◄ Figura 2

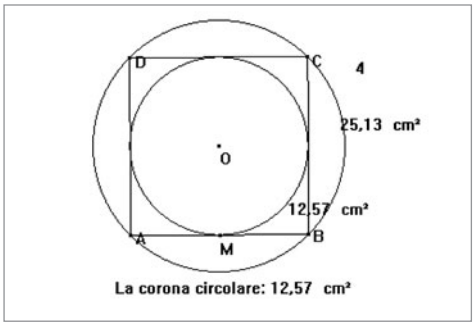

▲ Figura 3

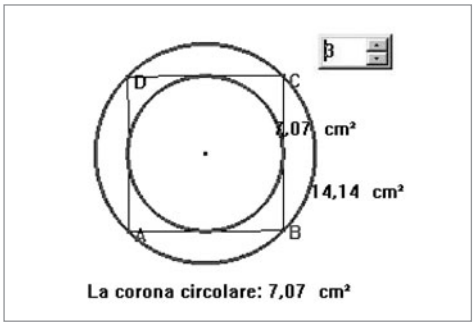

▲ Figura 4

Esercitazioni con Cabri o con GeoGebra

Verifica i seguenti teoremi costruendo la figura.

1 Disegna un triangolo *ABC* e indica con *AH* la proiezione di *AC* su *AB* e con *AK* la proiezione di *AB* su *AC*. Verifica che $AB : AC = AK : AH$.

2 Disegna un triangolo *ABC* e conduci dal vertice *B* una retta che intersechi la retta *AC* nel punto *D* in modo che l'angolo $C\hat{B}D$ sia congruente all'angolo $C\hat{A}B$. Verifica che *BC* è medio proporzionale fra *AC* e *CD*.

3 Il teorema della secante e della tangente. Traccia da un punto *P*, esterno a una circonferenza, una tangente nel punto *A* e una secante, in *C* e in *F*. Verifica che $PF : PA = PA : PC$.

4 Il primo teorema di Euclide. Disegna il triangolo rettangolo *ABC* e l'altezza relativa all'ipotenusa *AH*. Verifica che $BH : AB = AB : BC$.

5 Il secondo teorema di Euclide. Disegna il triangolo rettangolo *ABC* e l'altezza relativa all'ipotenusa *AH*. Verifica che $BH : AH = AH : HC$.

Copyright © 2010 Zanichelli editore SpA, Bologna [6821 der]
Questo file è una estensione online dei corsi di matematica di Massimo Bergamini, Anna Trifone e Graziella Barozzi

6 Il teorema delle corde. Traccia una circonferenza e le corde AB e CD, che si intersecano in E. Verifica che $AE : CE = ED : EB$.

7 Il teorema delle secanti. Traccia da un punto P, esterno a una circonferenza, due secanti, rispettivamente la prima in A e in E, la seconda in C e in F. Verifica che $PF : PE = PA : PC$.

Per verificare le seguenti proprietà, che riguardano la similitudine nei triangoli, opera in due modi:
- **costruisci la figura e calcola due rapporti di lati omologhi;**
- **costruisci la figura e misura l'ampiezza degli angoli corrispondenti.**

8 Disegna un triangolo ABC e traccia la bisettrice CP, prolunga CP dalla parte di P sino a incontrare in Q la circonferenza circoscritta al triangolo. Verifica che i triangoli ACP, QBP e QCB sono simili.

9 Traccia una circonferenza e due corde AB e BC. Conduci per B la retta tangente a tale circonferenza. Traccia una retta parallela alla tangente. Se taglia AB e BC in due punti (detti rispettivamente M e N), verifica che i triangoli ABC e MBN sono simili.

10 Disegna i triangoli ABC e DEF con i lati AB, BC e AC, rispettivamente paralleli a DE, EF e DF. Verifica che i due triangoli sono simili.

Risolvi i seguenti problemi.

11 Costruisci un cerchio inscritto in un trapezio isoscele $ABCD$, con la base maggiore AB di 10 cm e la base minore CD di 8 cm. Determina la misura S dell'area del cerchio. Incrementa la base maggiore di 2 cm e decrementa la base minore di 2 cm, e determina le corrispondenti misure dell'area S.

12 Costruisci il triangolo ABC, di lati AB di 5 cm, BC di 4 cm e AC di 2 cm. Calcola la misura dell'area compresa fra la circonferenza circoscritta e il triangolo e quella compresa fra il triangolo e la circonferenza inscritta. Calcola le medesime aree con il lato AC posto a 3 cm, poi a 4 cm.

13 Costruisci un rettangolo $ABCD$, di base AB di 7,2 cm, inscritto in una circonferenza con il diametro di 12 cm. Determina le differenze delle misure delle aree corrispondenti per i valori assegnati e poi ponendo la lunghezza della base AB a 8 cm e a 10 cm.

14 Costruisci il rettangolo $ABCD$, con la diagonale AC di 12,5 cm ed equivalente a un quadrato di area pari a 42 cm^2. Traccia la circonferenza circoscritta al rettangolo e determina la differenza fra la lunghezza della circonferenza e il perimetro del rettangolo. Trova poi la stessa differenza assegnando come lunghezza della diagonale 11 cm e 10 cm.

15 Costruisci la circonferenza circoscritta al trapezio isoscele $ABCD$, con la base maggiore AB di 10 cm, la base minore CD di 4 cm e l'altezza CH di 4 cm. Determina le misure della circonferenza e del perimetro del trapezio per i valori assegnati e poi ponendo come lunghezza della base minore 5 cm e 3 cm.

16 Costruisci il triangolo rettangolo ABC, sapendo che la somma delle lunghezze dei cateti AB e BC è di 7 cm e l'ipotenusa AC è lunga 5 cm. Traccia la circonferenza circoscritta al triangolo. Determina le differenze delle misure delle aree delle due figure, ponendo la somma delle lunghezze dei cateti rispettivamente a 7 cm, a 6,5 cm, a 6 cm.

Copyright © 2010 Zanichelli editore SpA, Bologna [6821 der]
Questo file è una estensione online dei corsi di matematica di Massimo Bergamini, Anna Trifone e Graziella Barozzi