# DAVANTI, DIETRO, SINISTRA, DESTRA

scheda 1

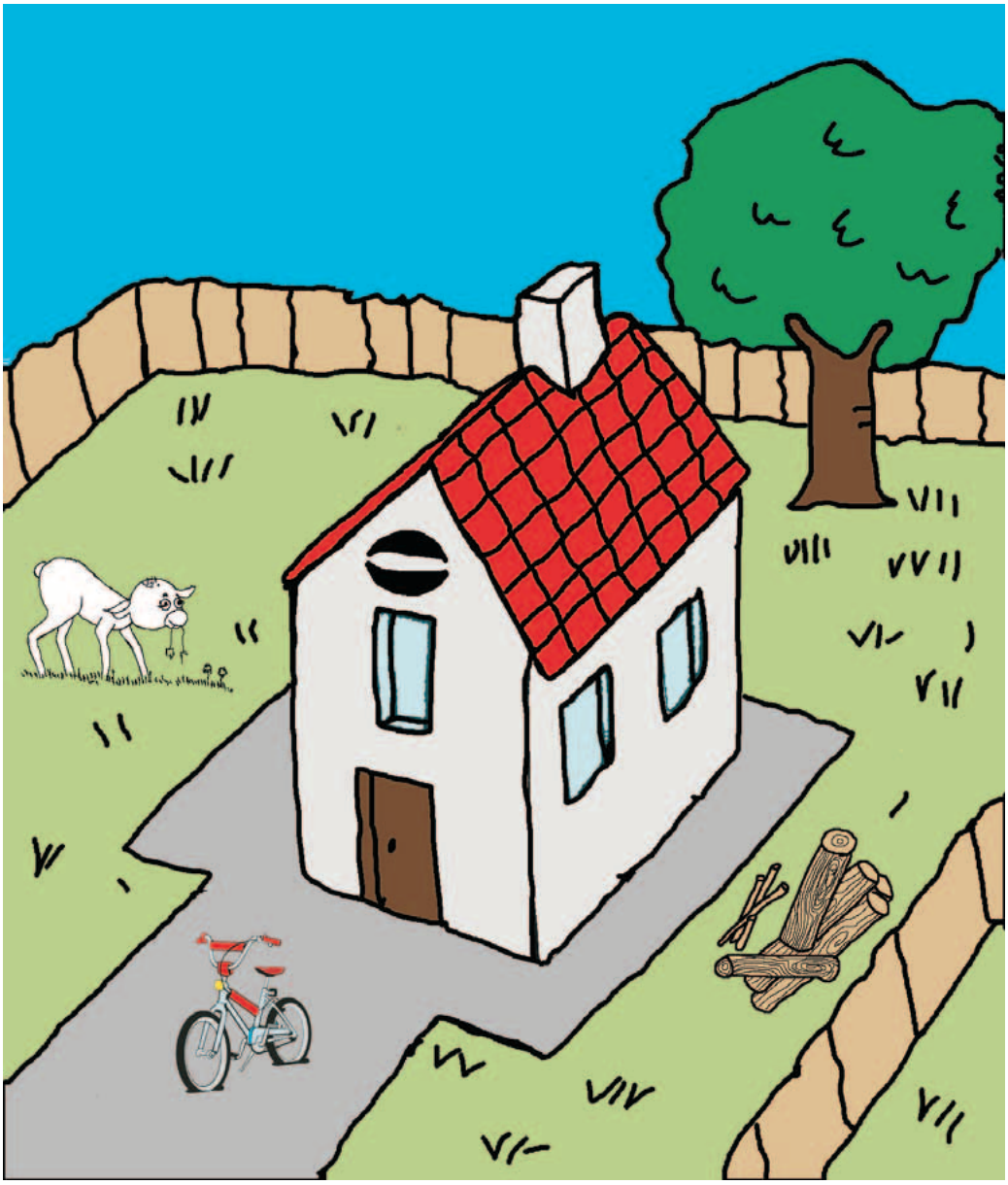

*Osserva l'immagine e rispondi alle domande*

*Che cosa vedi DAVANTI alla casa?.....*

*Che cosa vedi DIETRO alla casa?.....*

*Che cosa vedi a DESTRA della casa.....*

*Che cosa vedi a SINISTRA della casa.....*

# DAVANTI, DIETRO, SINISTRA, DESTRA

scheda 2

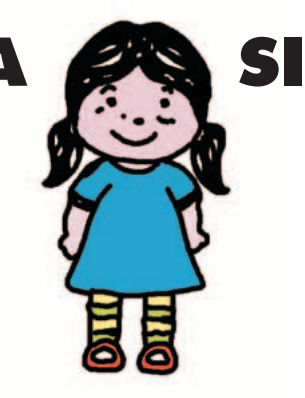

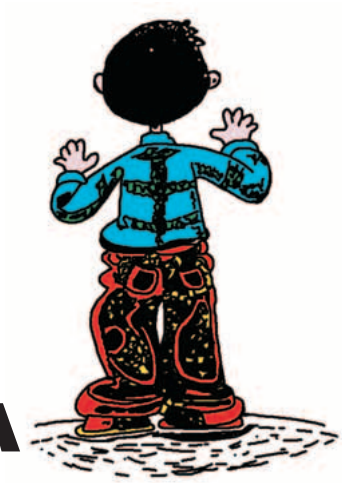

*Osserva, leggi e completa*

**DESTRA** **SINISTRA**

**SINISTRA** **DESTRA**

**DISEGNA**

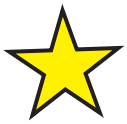

*A destra di Lucia*

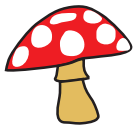

*A sinistra di Lucia*

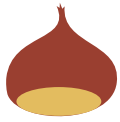

*A destra di Marco*

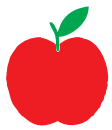

*A sinistra di Marco*

# DAVANTI, DIETRO, SINISTRA, DESTRA

scheda 3

*Cosa c'è a sinistra della freccia?*
*Cosa c'è a destra della freccia?*

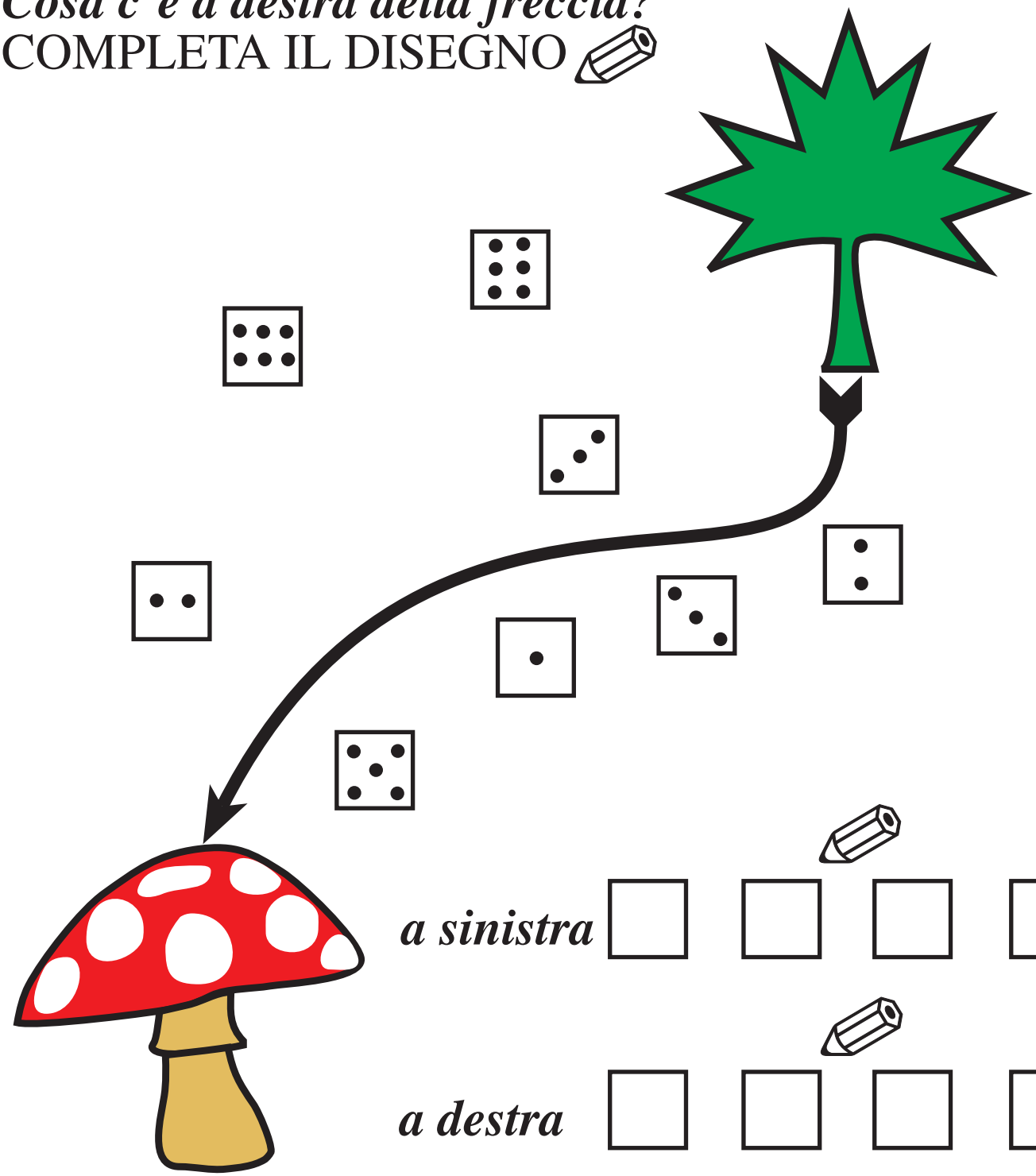

COMPLETA IL DISEGNO

*a sinistra* ☐ ☐ ☐ ☐

*a destra* ☐ ☐ ☐ ☐

*Quale immagine davanti alla freccia?*.....

*Quale immagine dietro alla freccia?*.....

# DAVANTI, DIETRO, SINISTRA, DESTRA

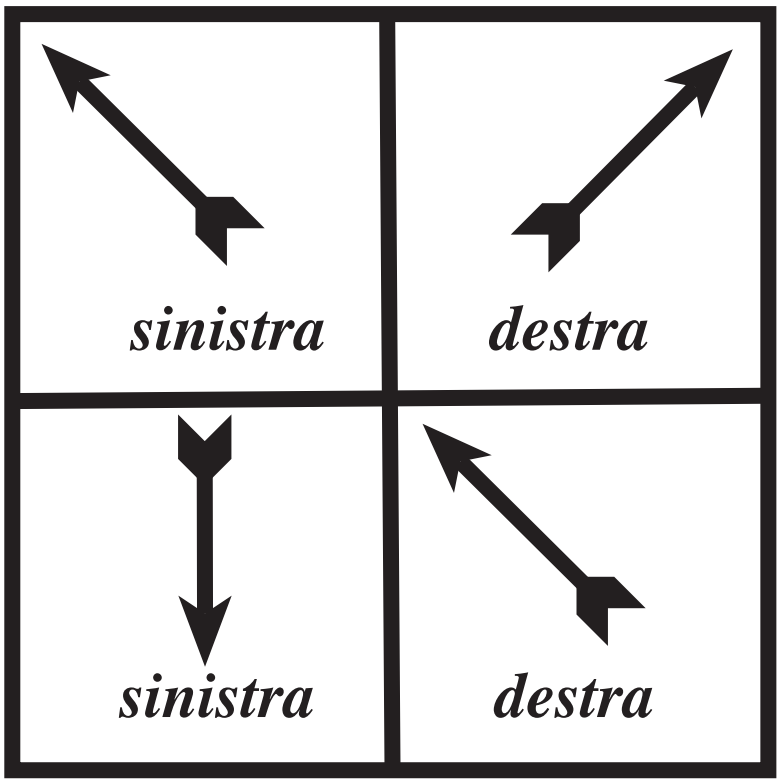

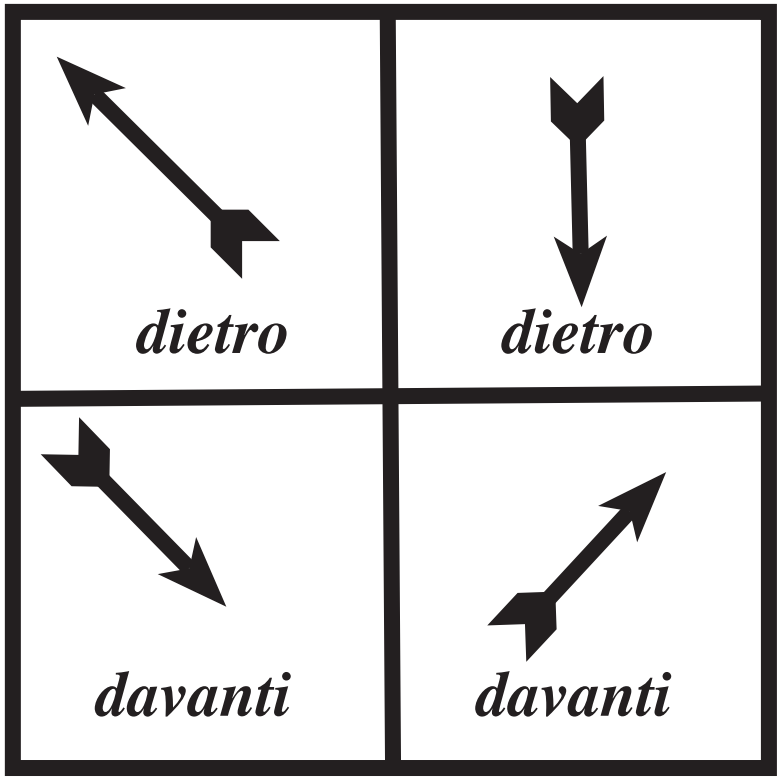

*Disegna un punto vicino alla freccia secondo l'indicazione data*

# DAVANTI, DIETRO, SINISTRA, DESTRA



*Disegna una freccia in modo che il punto si trovi nella posizione indicata*

| | | | |
|---|---|---|---|
| *davanti* | *dietro* | *sinistra* | *sinistra* |
| *destra* | *davanti* | *dietro* | *destra* |
| *davanti* | *sinistra* | *sinistra* | *destra* |
| *destra* | *sinistra* | *destra* | *dietro* |

# DAVANTI, DIETRO, SINISTRA, DESTRA

scheda 6

*In ogni casella devono figurare il punto, la freccia e la parola che descrive la posizione del punto rispetto alla freccia.*
*Completa ciò che manca*

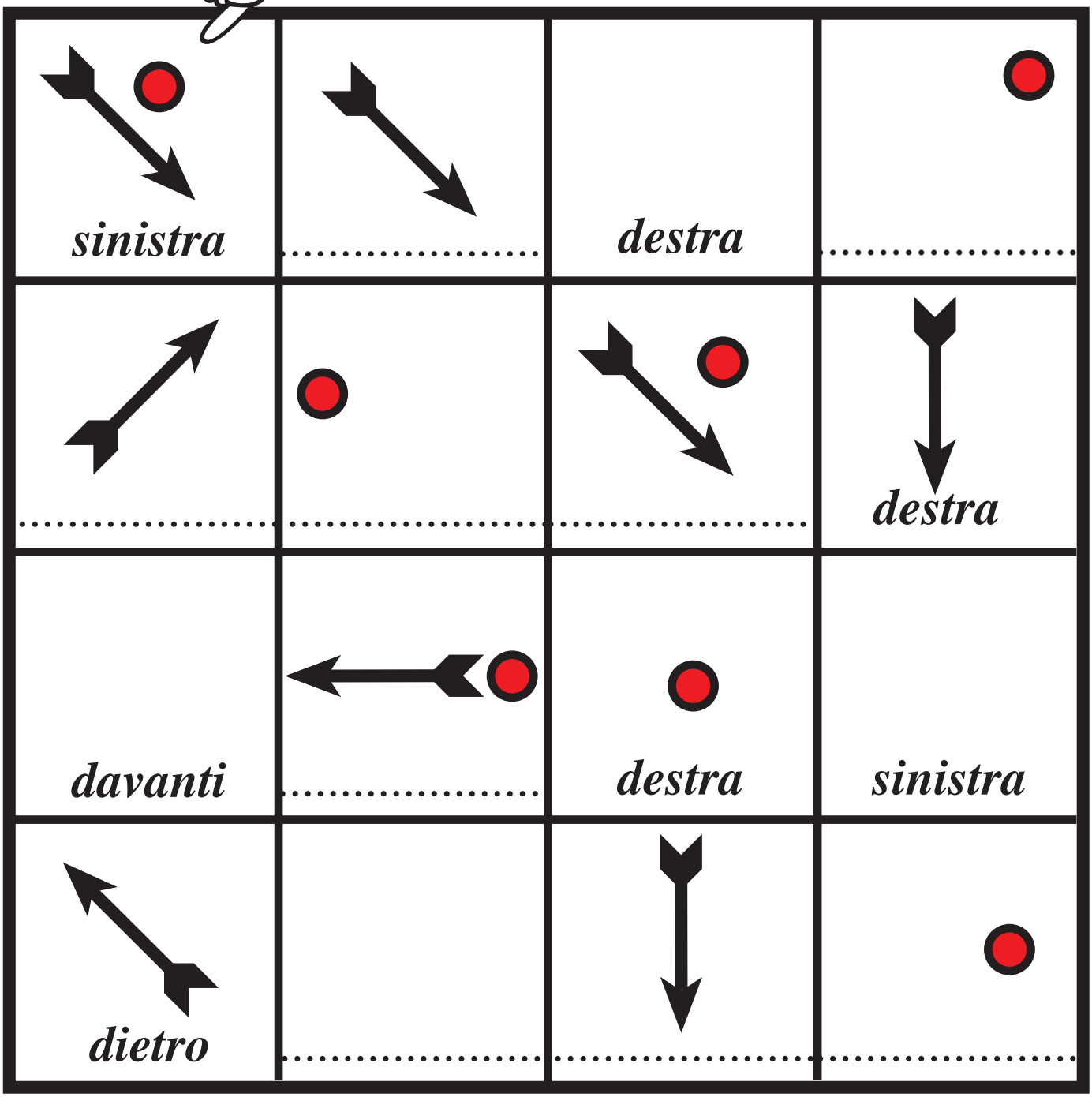

*Osserva l'esempio.*