LETTURA DELL'OROLOGIO

scheda 1

Ogni ora è formata da 60 minuti:

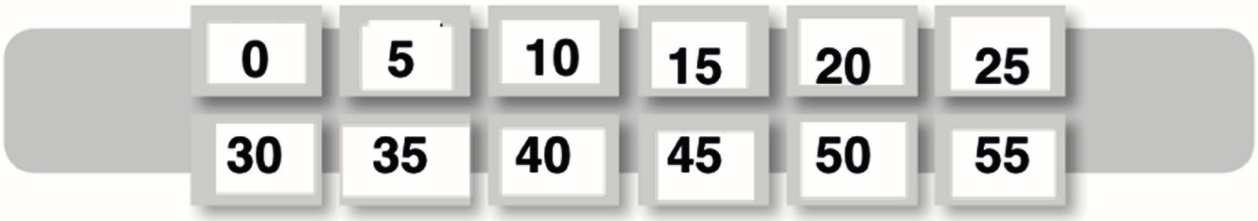

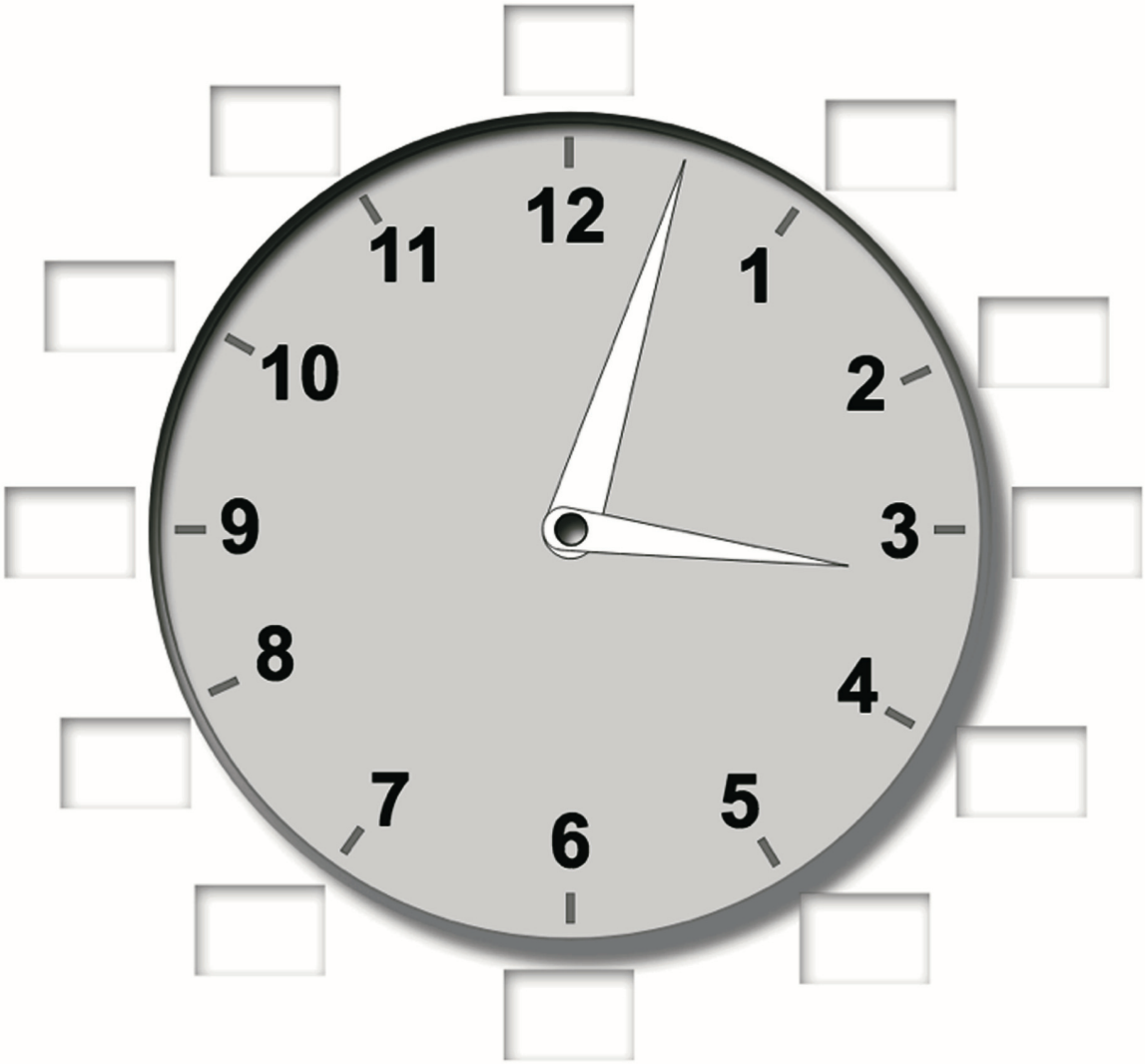

Completa aggiungendo i numeri nei riquadri giusti

LETTURA DELL'OROLOGIO

scheda 2

Ogni ora è formata da 60 minuti:

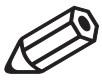

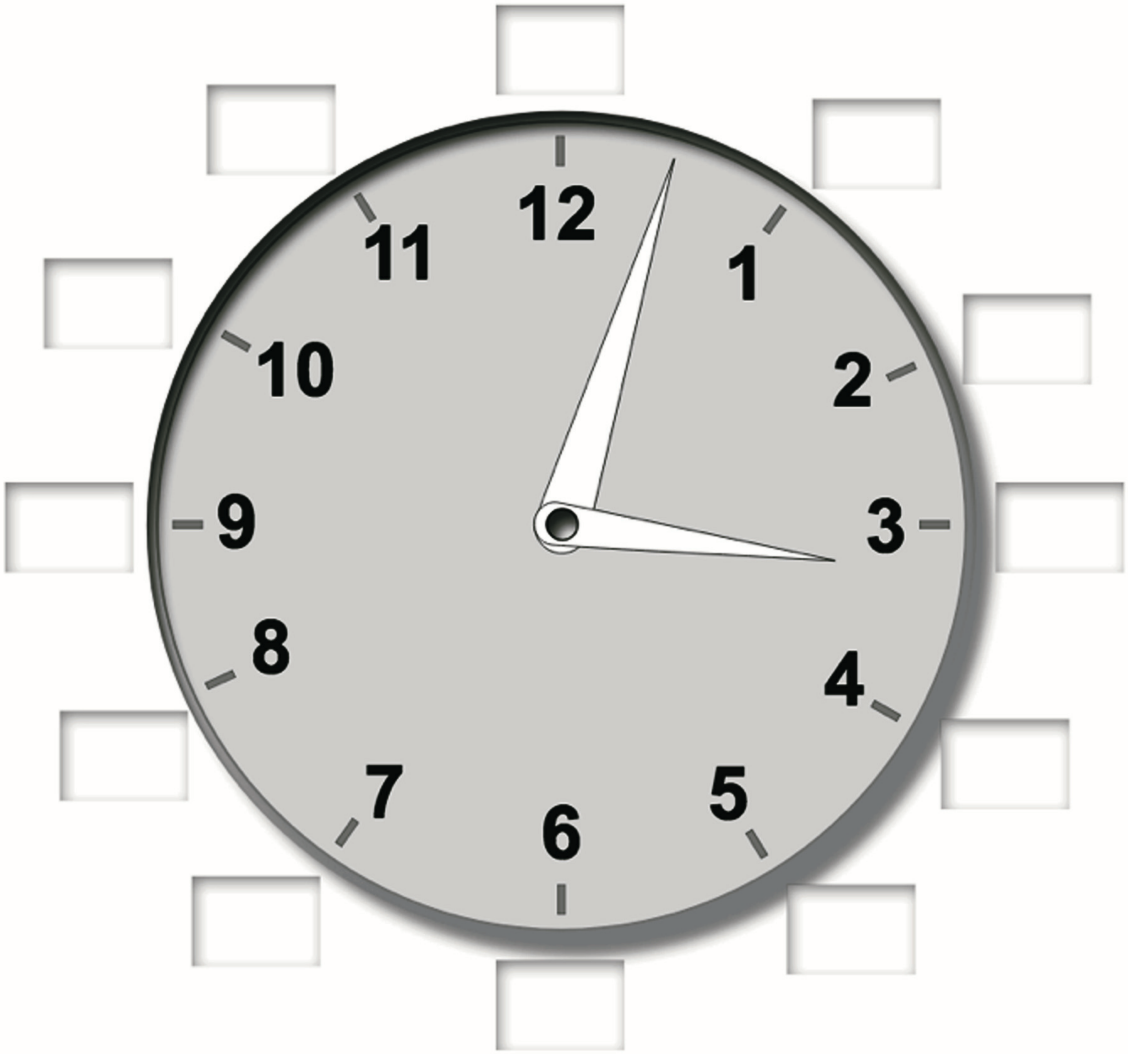

Completa aggiungendo i numeri nei riquadri giusti

35	30	55	15	45	0
40	5	25	10	50	20

LETTURA DELL'OROLOGIO

scheda 3

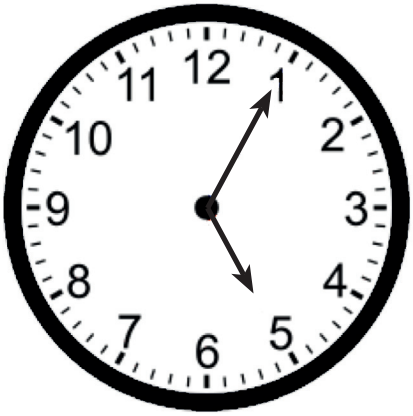

La lancetta corta indica le ore,
la lancetta lunga i minuti

sono le 5 e 5 minuti del mattino 05:05

oppure sono le 5 e 5 minuti del pomeriggio 17:05

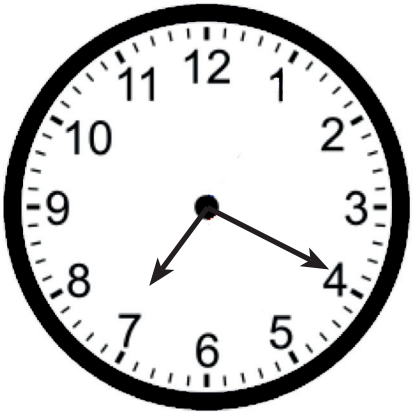

Completa osservando l'orologio

sono le.....

sono le.....

LETTURA DELL'OROLOGIO

scheda 4

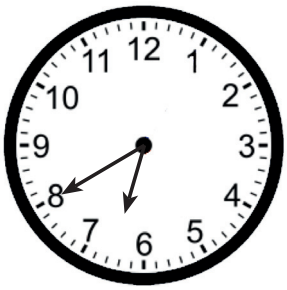

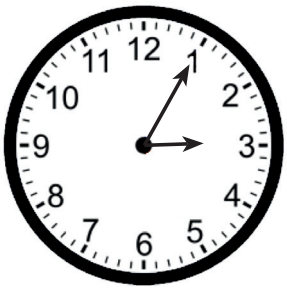

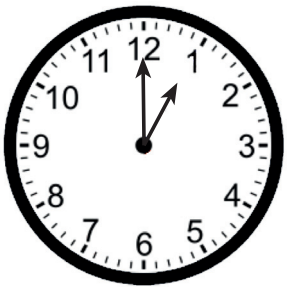

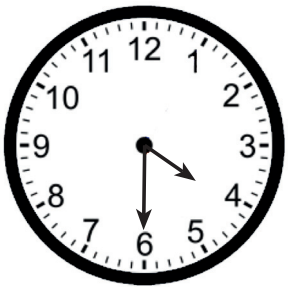

Scrivi sotto ad ogni orologio che ora è.
osserva l'esempio

06:40 ....

18:40 ....

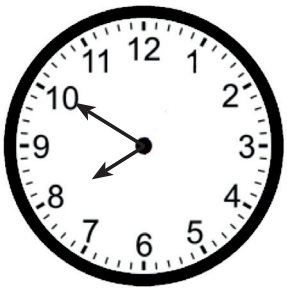
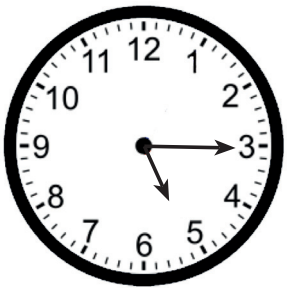
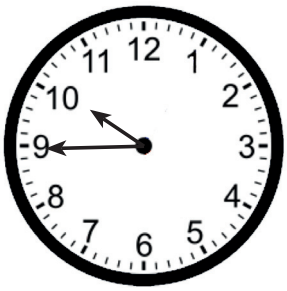
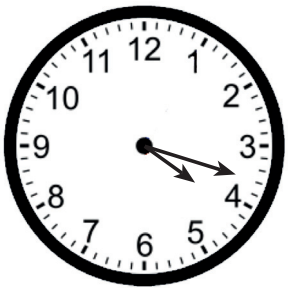

....

....

LETTURA DELL'OROLOGIO

scheda 5

Disegna in ogni orologio la posizione delle LANCETTE in corrispondenza dei vari casi

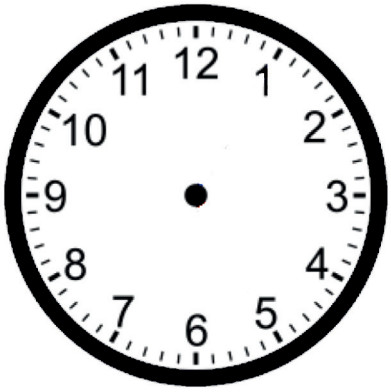

08,35

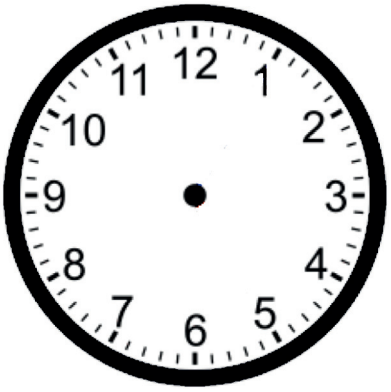

16,05

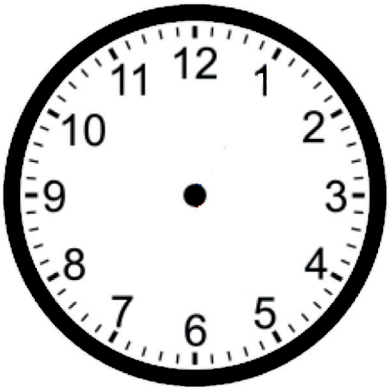

19,30

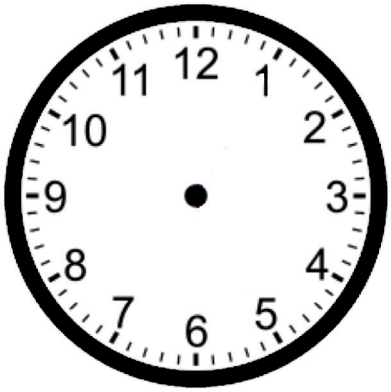

02,40

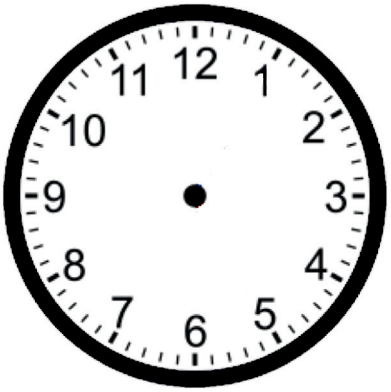

15,20

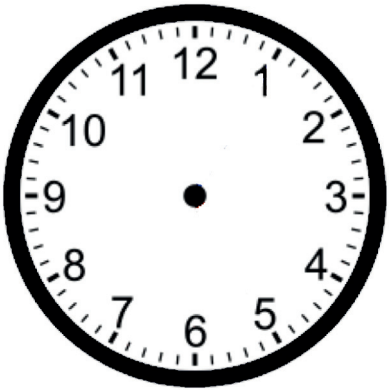

04,15

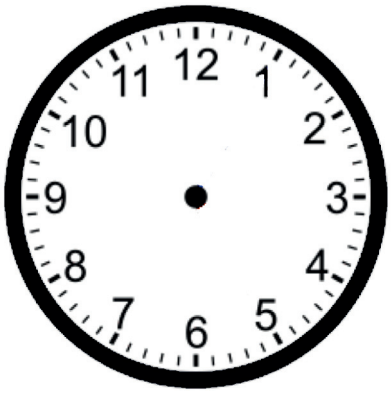

09,50

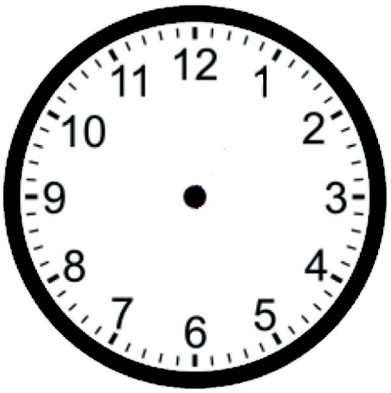

24,00

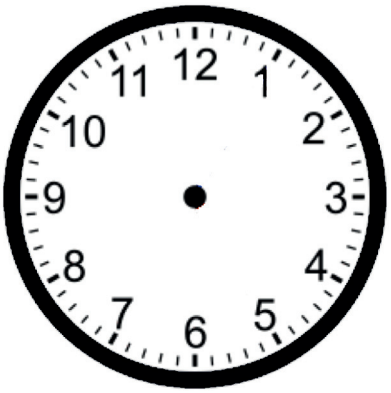

07,25

LETTURA DELL'OROLOGIO

Altre parole per dire un orario

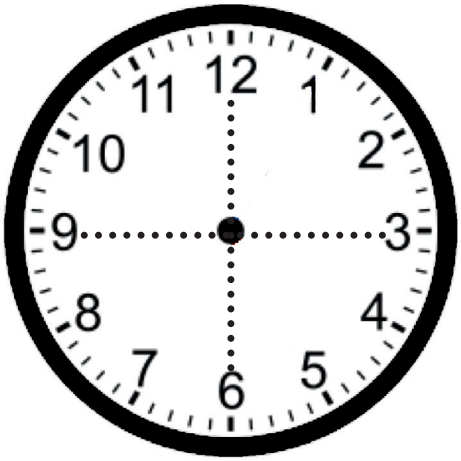

15 minuti corrispondono ad una delle quattro parti dell'orologio cioè a **un quarto**.

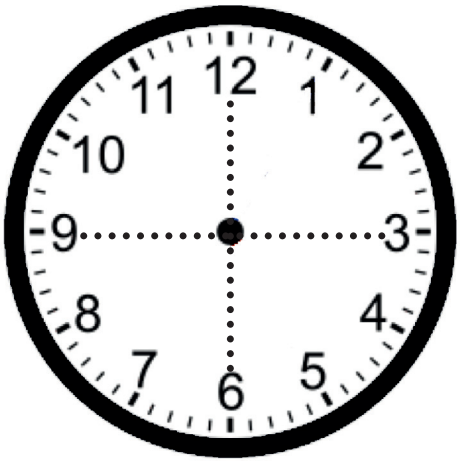

Colora di giallo il primo quarto

30 minuti corrispondono a mezzo giro dell'orologio cioè a **metà**.

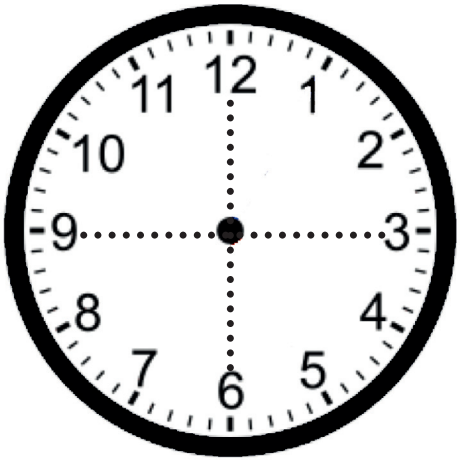

Colora di rosso metà dell'orologio

45 minuti corrispondono a tre delle quattro parti dell'orologio cioè a **tre quarti**.

Colora di verde i primi tre quarti dell'orologio

LETTURA DELL'OROLOGIO

scheda 7

Disegna nell'orologio LE LANCETTE
per indicare questi orari

sono le 9 e un quarto	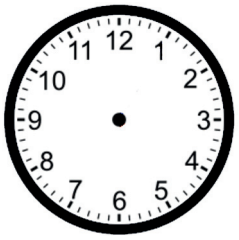
sono le 5 e mezza	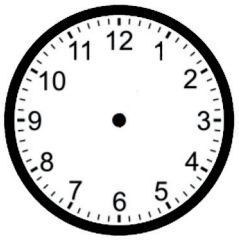
sono le 10 e tre quarti	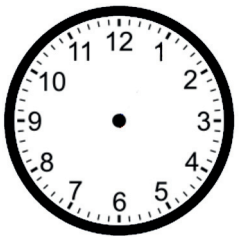
manca un quarto alle 11	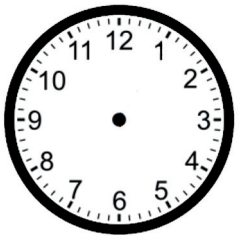
sono le 19 e mezza	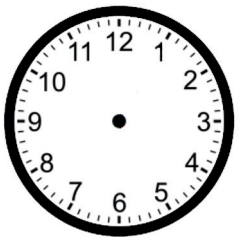
è mezzogiorno e un quarto	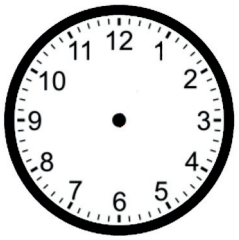